Μερικές ερωτήσεις στην ορμή.

Στις παρακάτω ερωτήσεις θεωρείστε ότι το σώμα δέχεται μια δύναμη F, αμελητέας χρονικής διάρκειας, η οποία του μεταβάλει την ορμή.

1)

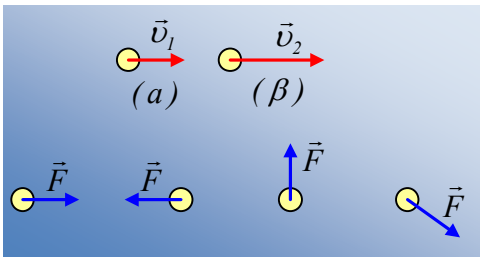

Ένα σώμα κινείται σε οριζόντιο επίπεδο, όπως στο σχήμα (α). Για να κινηθεί όπως στο σχήμα (β) πρέπει να δεχτεί δύναμη. Ποιο από τα παρακάτω σχήματα μπορεί να δείχνει την κατεύθυνση της ασκούμενης δύναμης;

2)

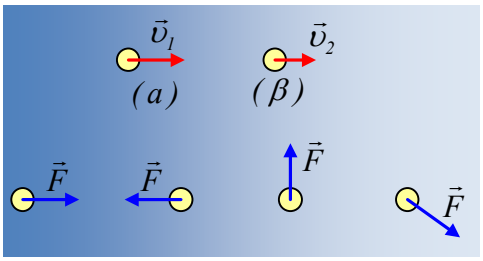

Ένα σώμα κινείται σε οριζόντιο επίπεδο, όπως στο σχήμα (α). Για να κινηθεί όπως στο σχήμα (β) πρέπει να δεχτεί δύναμη. Ποιο από τα παρακάτω σχήματα μπορεί να δείχνει την κατεύθυνση της ασκούμενης δύναμης;

3)

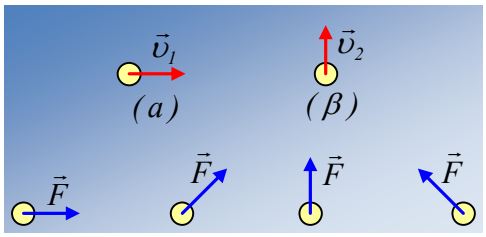

Ένα σώμα κινείται σε οριζόντιο επίπεδο, όπως στο σχήμα (α). Για να κινηθεί όπως στο σχήμα (β) πρέπει να δεχτεί δύναμη. Ποιο από τα παρακάτω σχήματα μπορεί να δείχνει την κατεύθυνση της ασκούμενης δύναμης;

4)

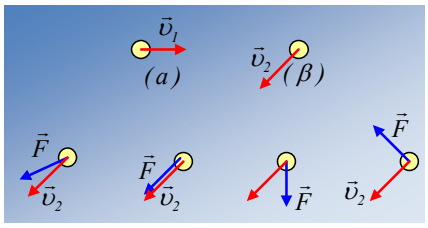

Ένα σώμα κινείται σε οριζόντιο επίπεδο, όπως στο σχήμα (α). Για να κινηθεί όπως στο σχήμα (β) πρέπει να δεχτεί δύναμη. Ποιο από τα παρακάτω σχήματα μπορεί να δείχνει την κατεύθυνση της ασκούμενης δύναμης;

Απάντηση:

Υλικό Φυσικής-Χημείας
Γιατί το να μοιράζεσαι πράγματα, είναι καλό για όλους…
Επιμέλεια:
Διονύσης Μάργαρης